小学４年　算数

協力してSphero SPRKを動かそう

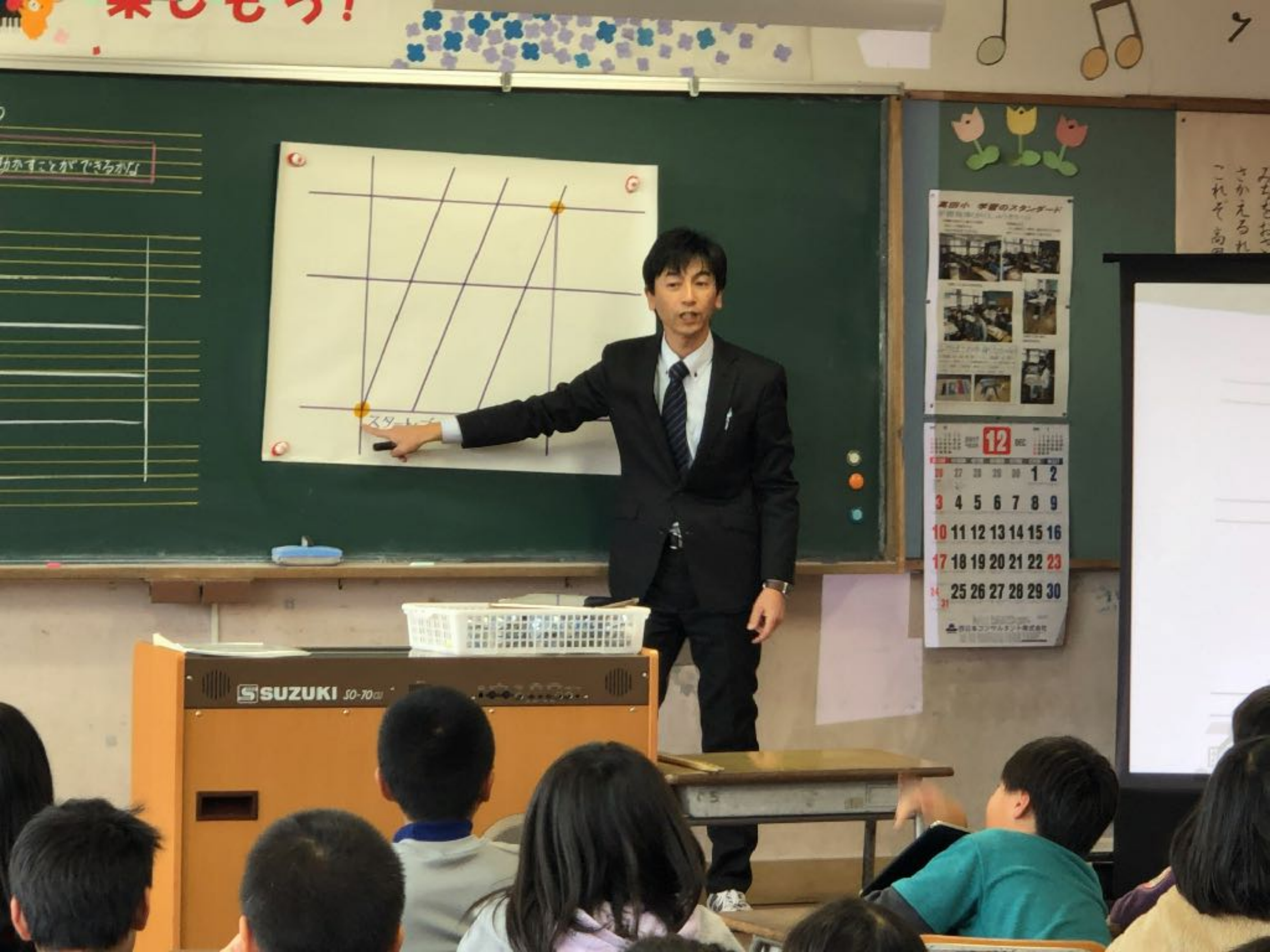
SUZUKI
12
1 2
3 4 5 6 7 8 9
10 11 12 13 14 15 16
17 18 19 20 21 22 23
25 26 27 28 29 30

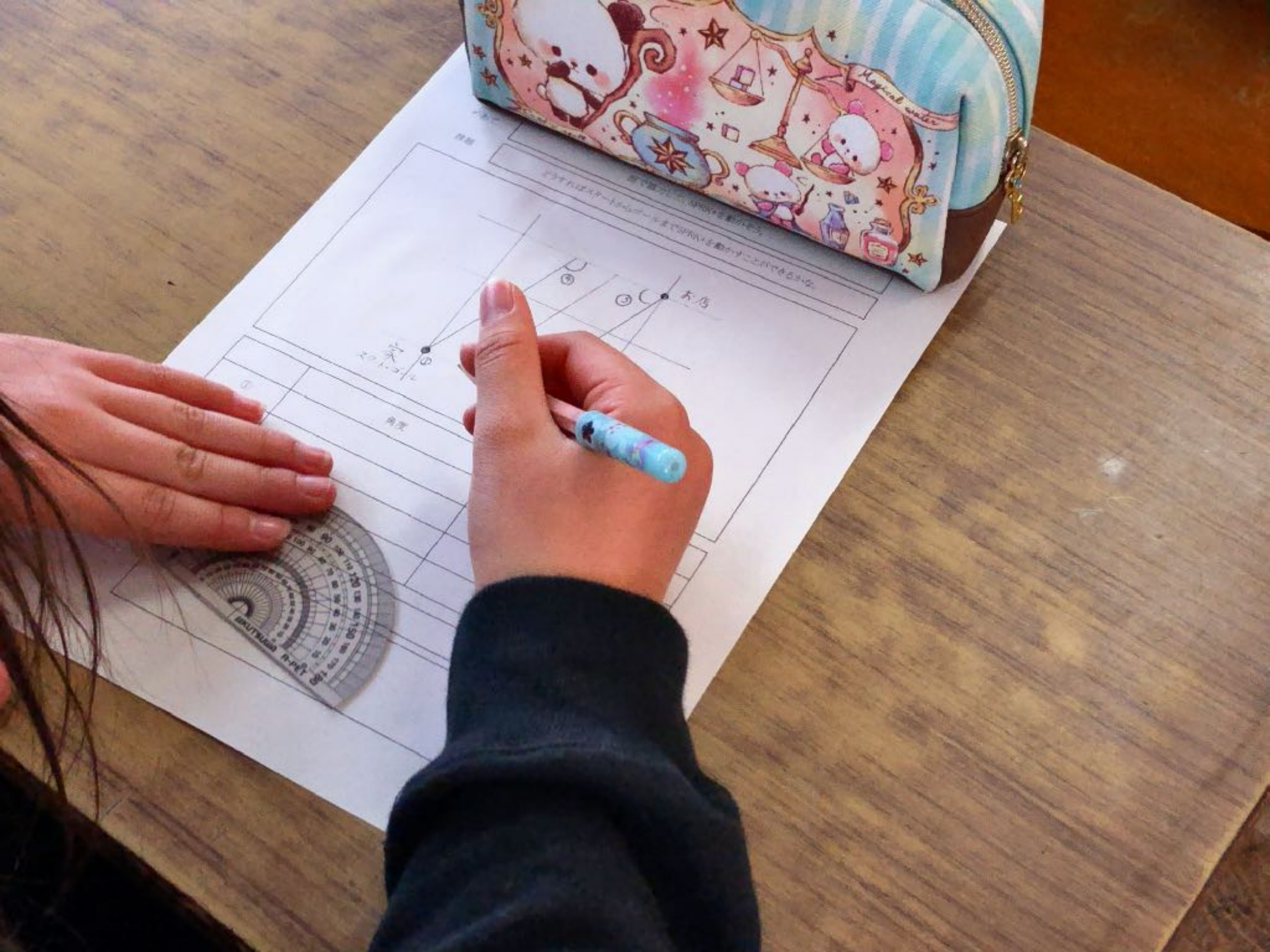
Magical water
家
スタートライン
太陽
角度

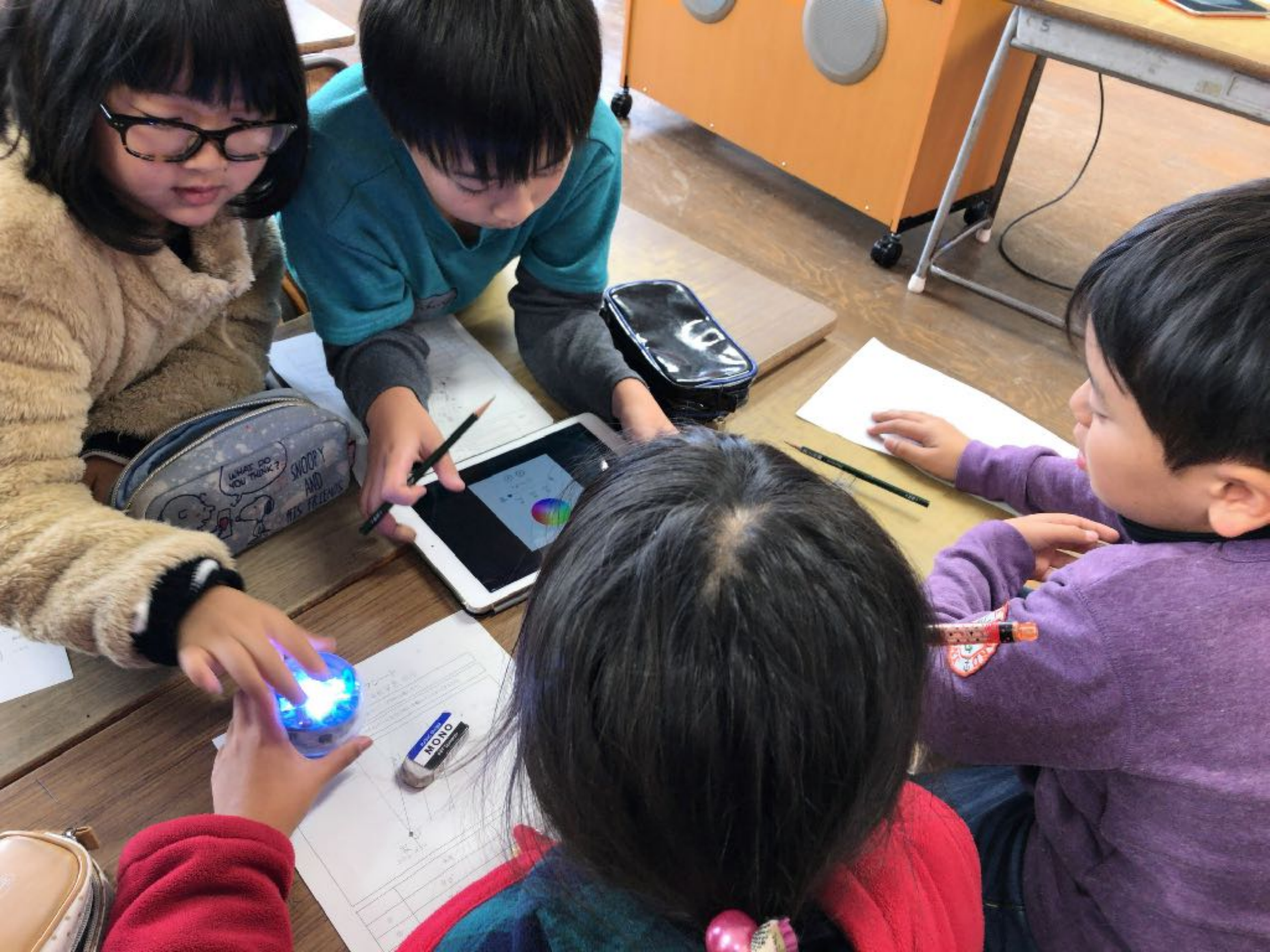
WHAT DO YOU THINK?
SNOOPY AND HIS FRIENDS
MONO

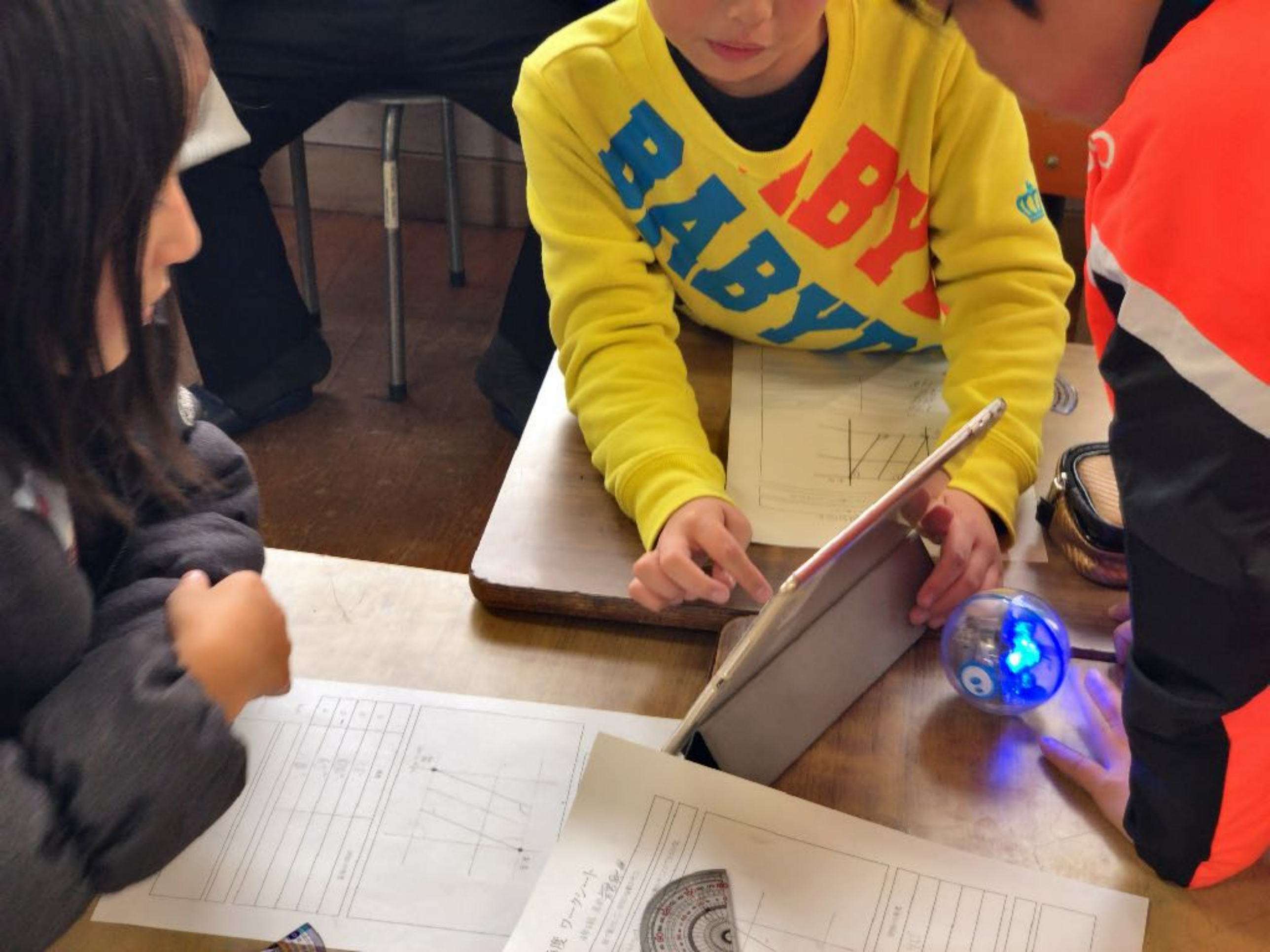
BABY
BABY

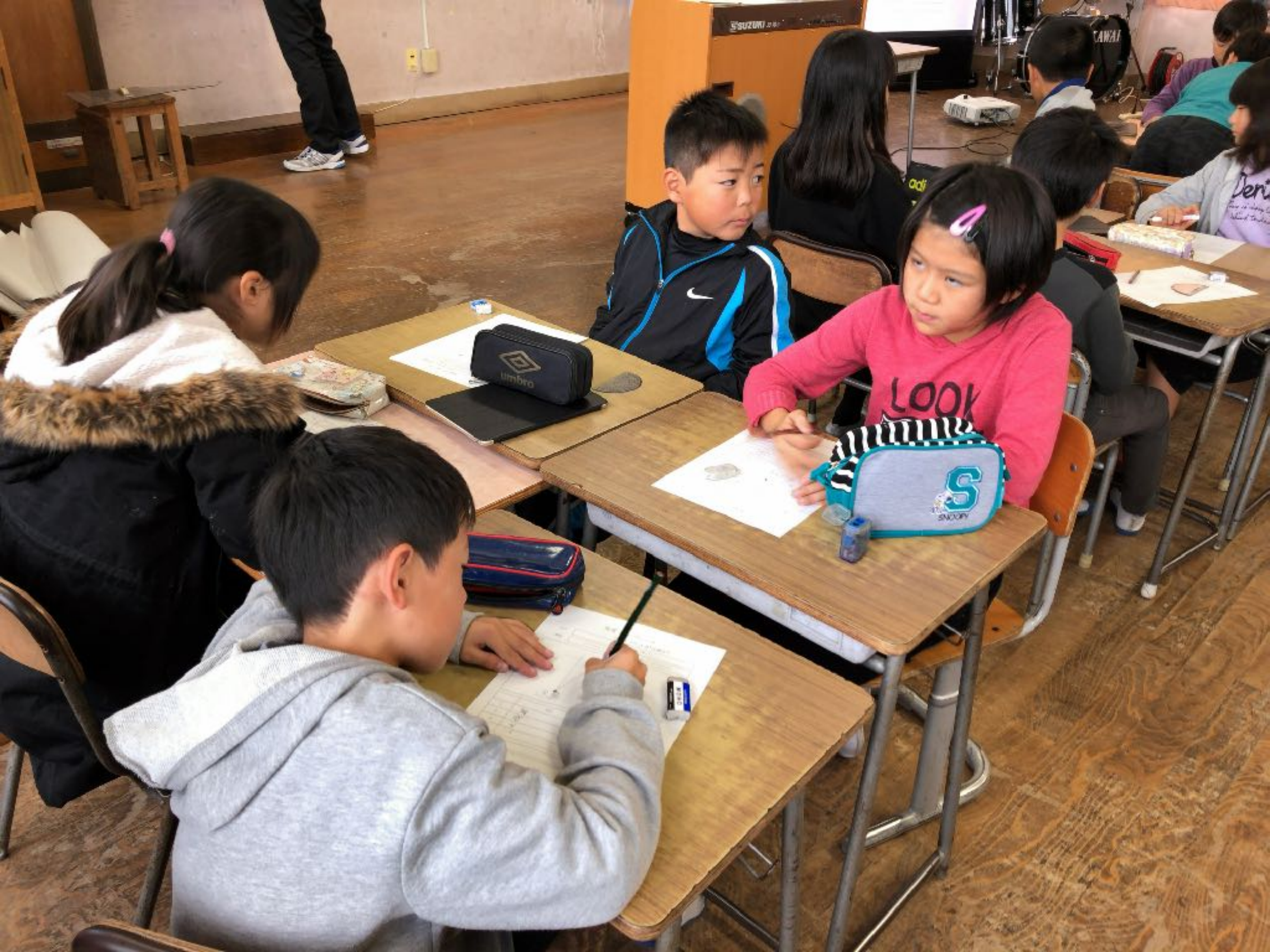
umbro
LOOK
SNOOPY

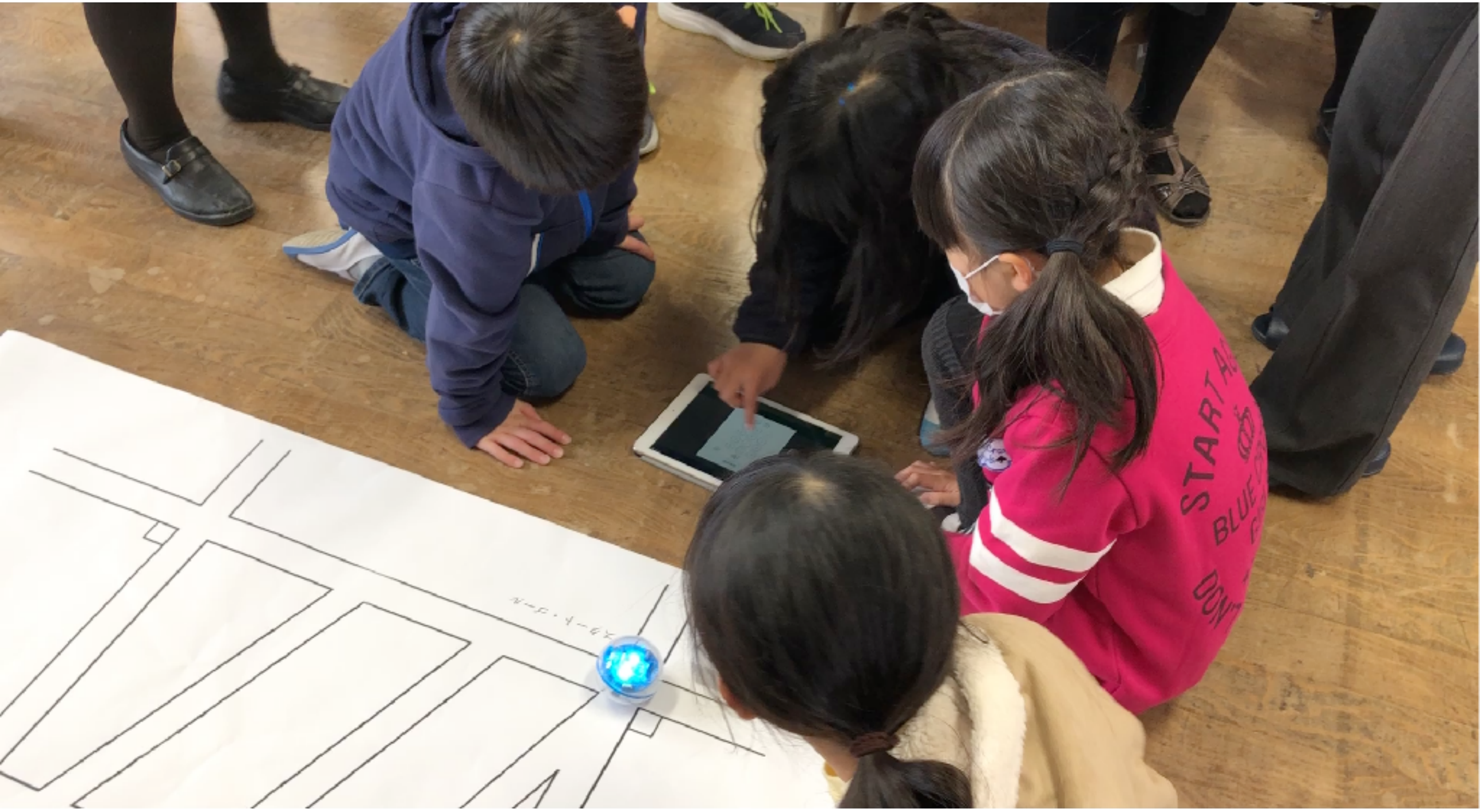

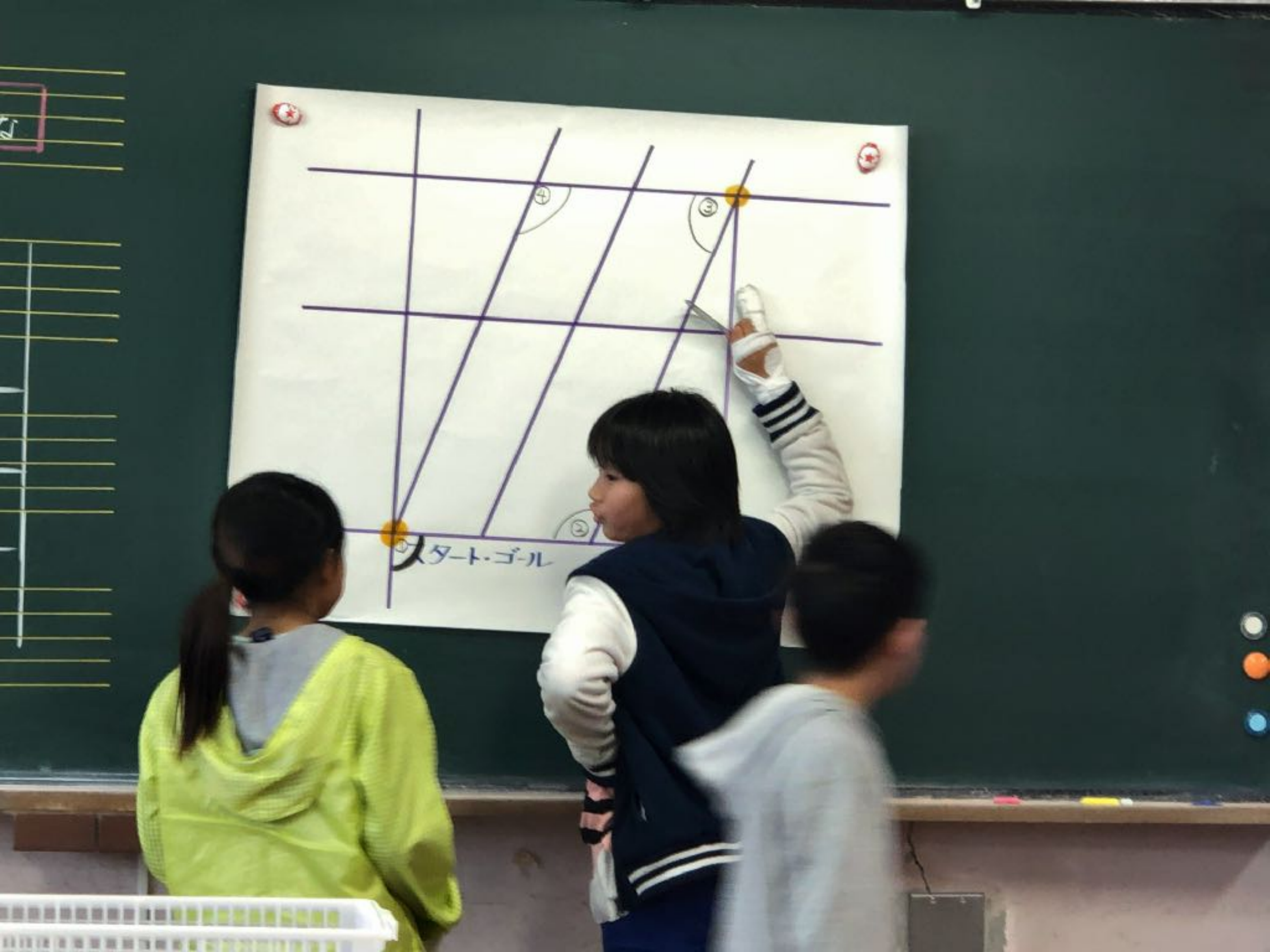
スタート・ゴール

角度 ワークシート

4年1組 名前 高木もえか

めあて

指で動かして、SPIKEを動かそう。

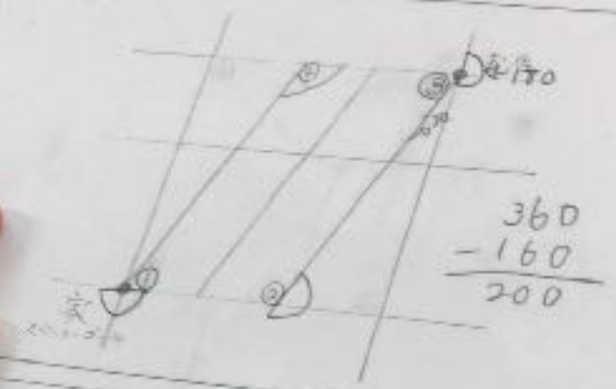

課題

どうすればスタートからゴールまでSPIKEを動かすことができるかな。

360
−160
200

角度	SPIKEの角度
90°	90°
110°	90°
70°	270°
10°	200°

270°+90

力して角度やスピ

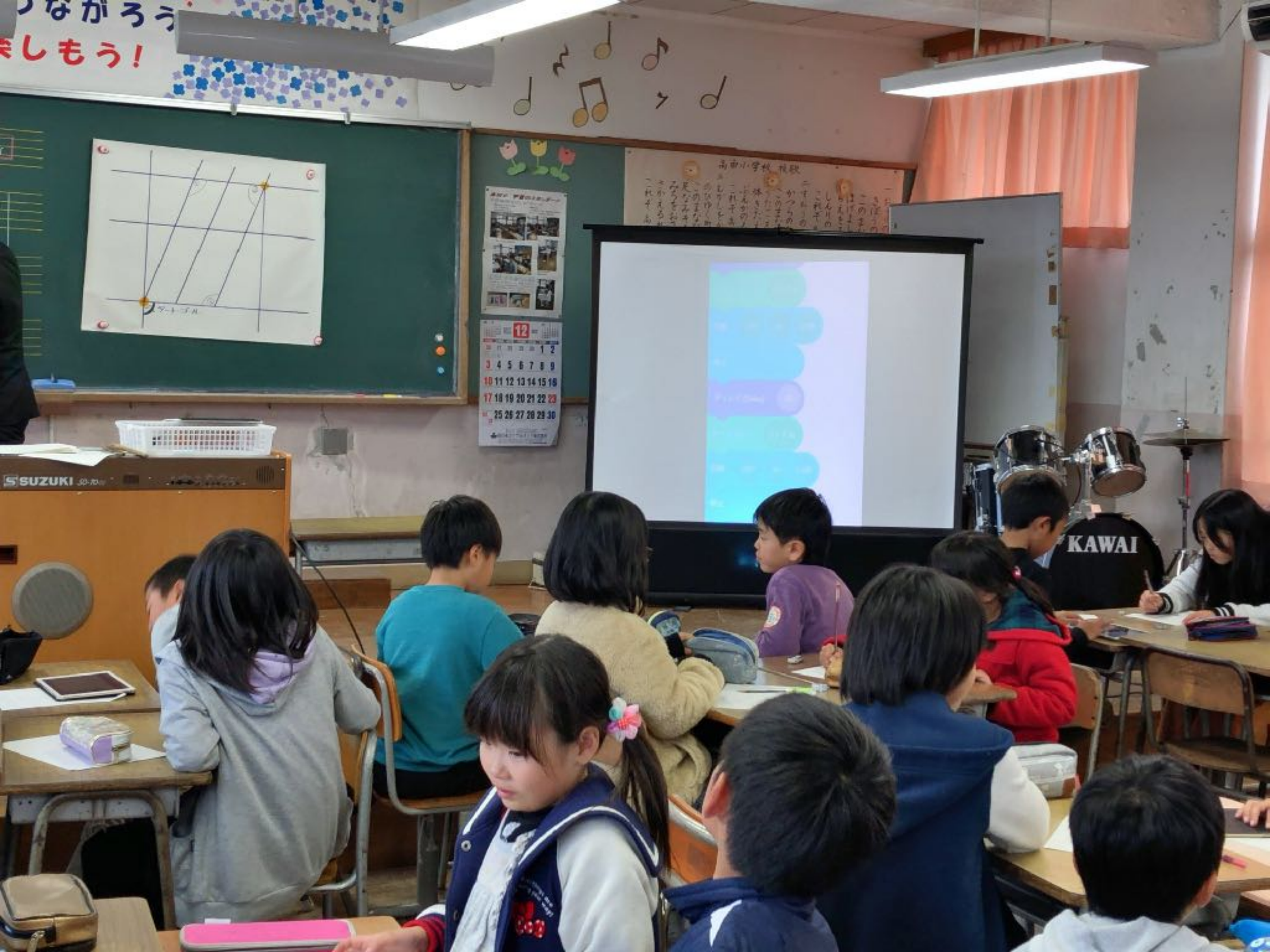
つながろう
楽しもう!
SUZUKI
KAWAI

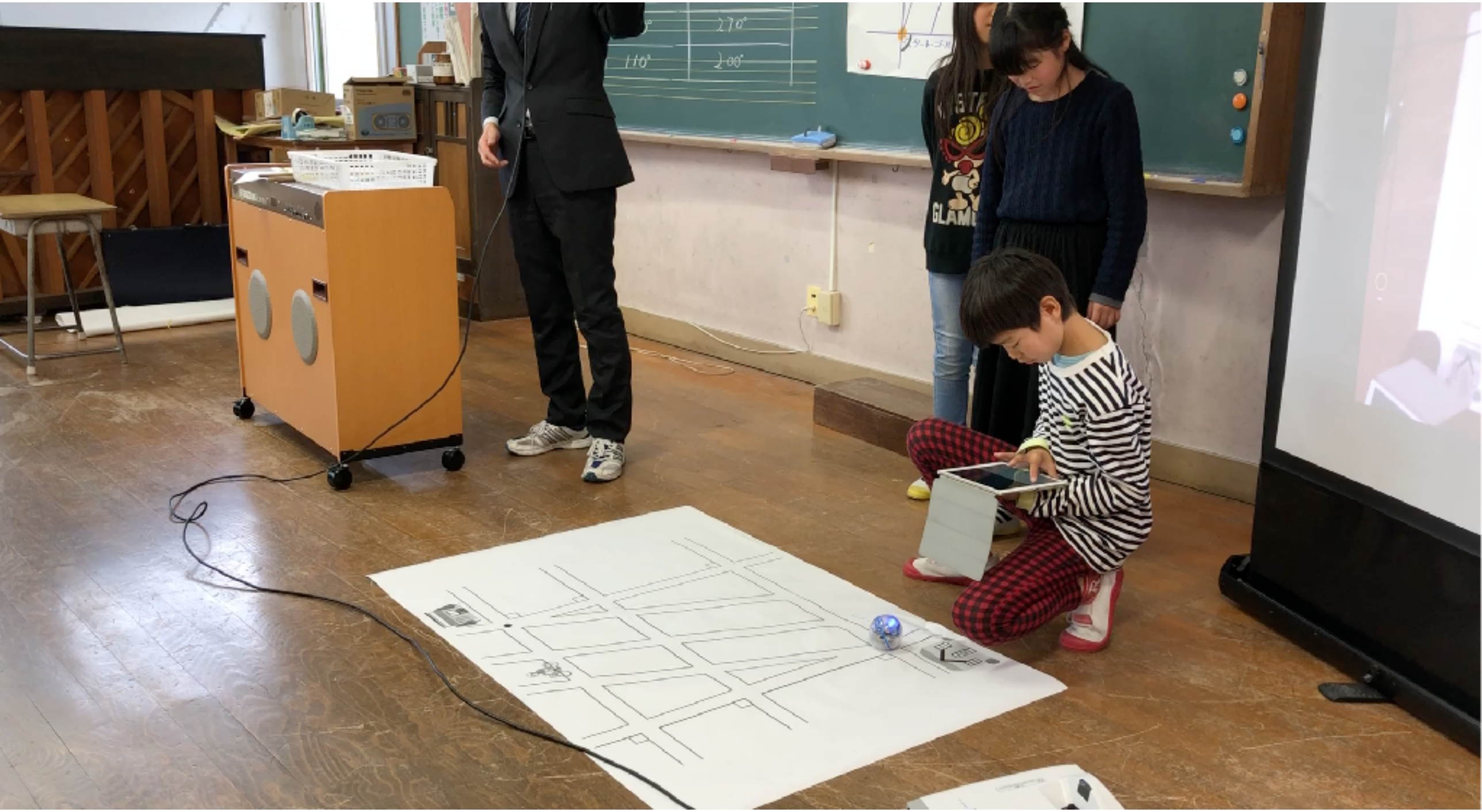

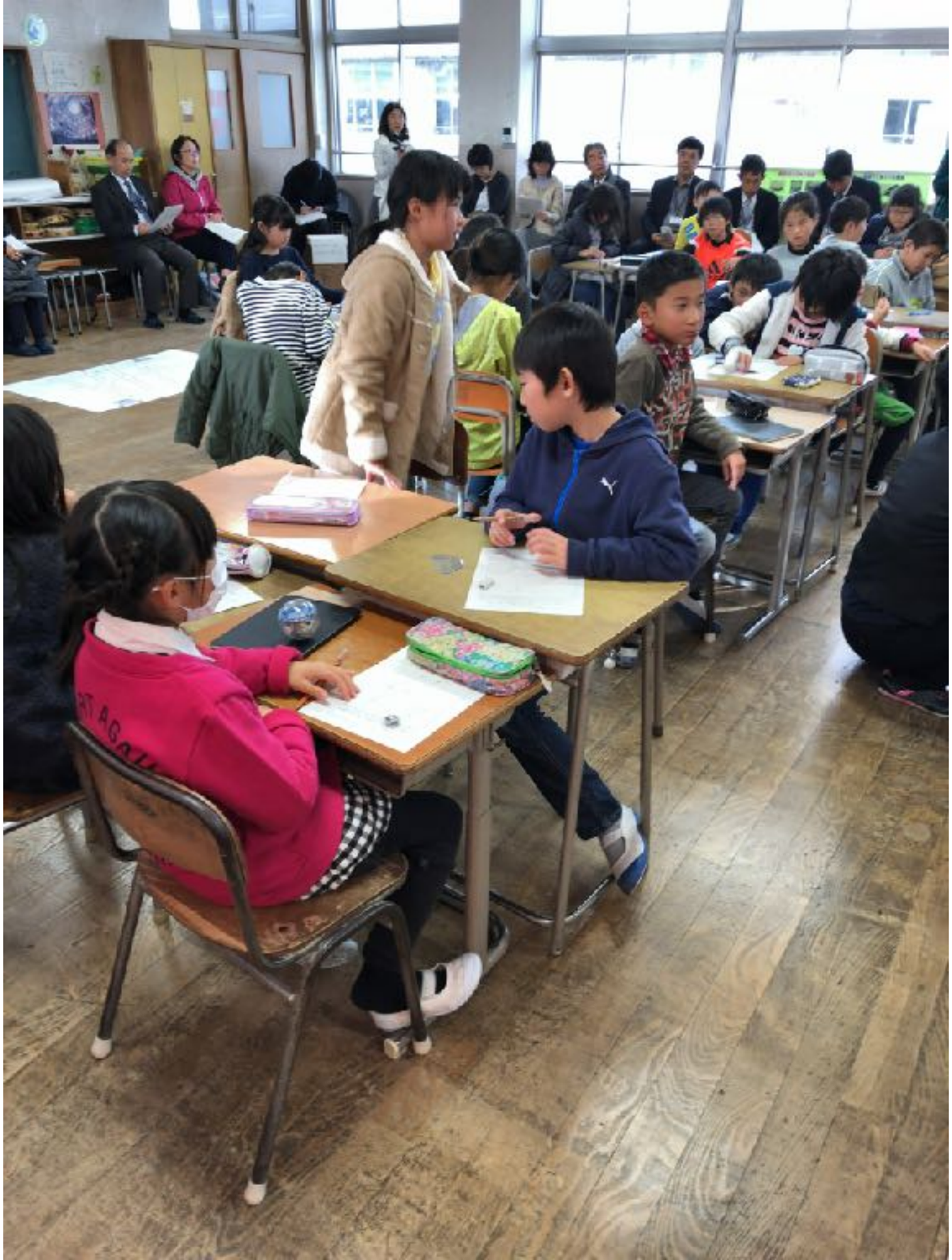